Geometrische Figuren zeichnen und messen

1

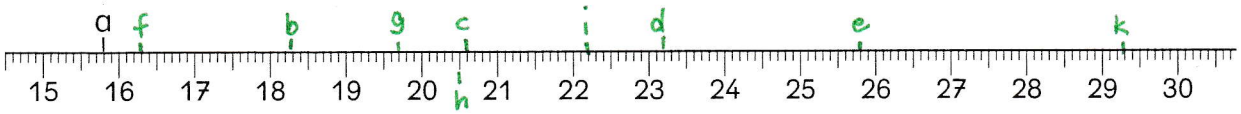

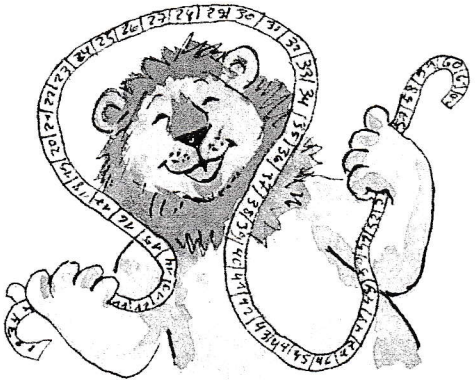

Markiere auf dem Maßband folgende Längen:

a) 15 cm 8 mm	f) 163 mm =	16	cm	3	mm
b) 18 cm 3 mm	g) 197 mm =	19	cm	7	mm
c) 20 cm 6 mm	h) 205 mm =	20	cm	5	mm
d) 23 cm 2 mm	i) 222 mm =	22	cm	2	mm
e) 25 cm 8 mm	k) 293 mm =	29	cm	3	mm

2

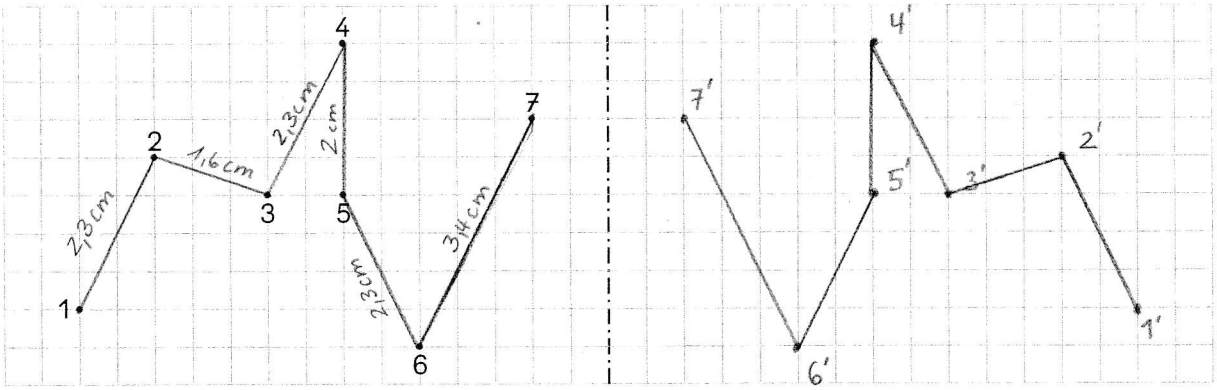

Verbinde die Punkte in der nummerierten Reihenfolge, zeichne das Spiegelbild und miss die Strecken.

3

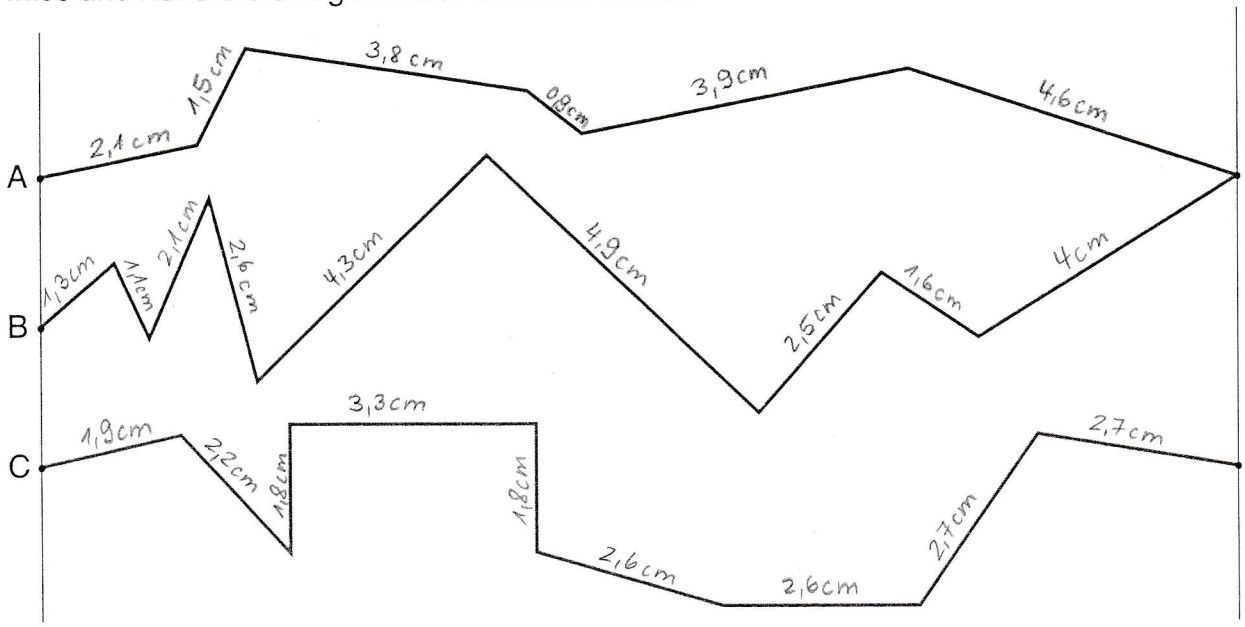

Miss und notiere die Ergebnisse. Schätze vorher.

A 16,8 cm B 24,4 cm C 21,6 cm

© 2002 Cornelsen Verlag, Berlin. Alle Re. hte vorbehalten.